POST 1

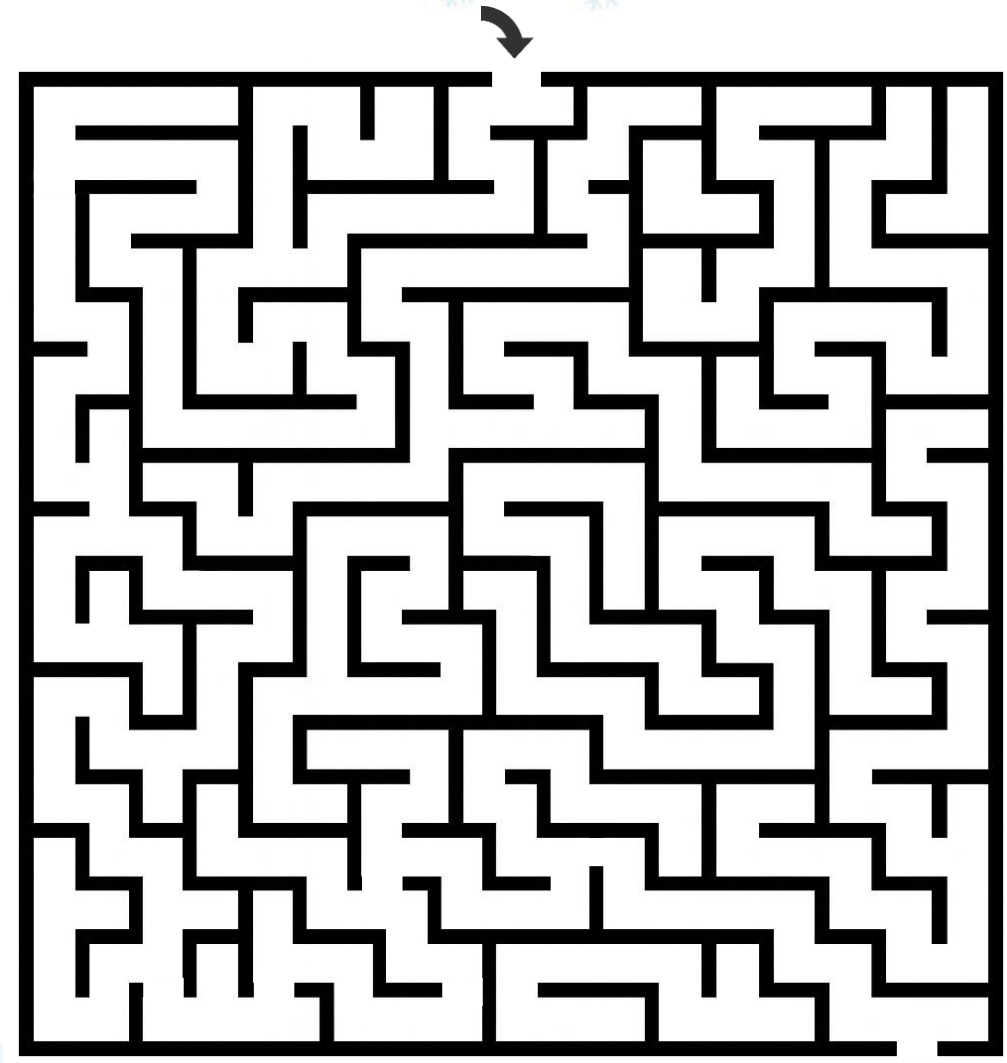

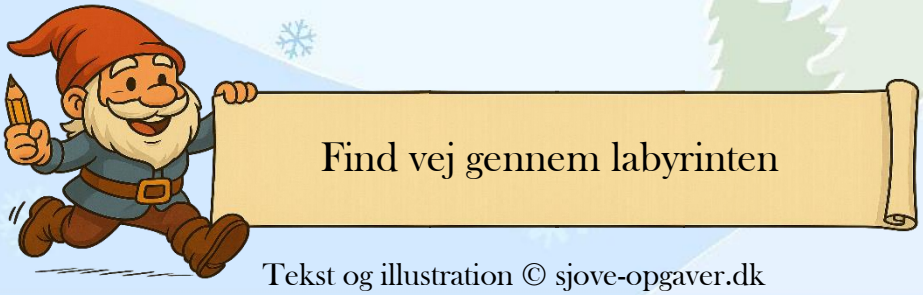

Tekst og illustration © sjove-opgaver.dk

POST 2

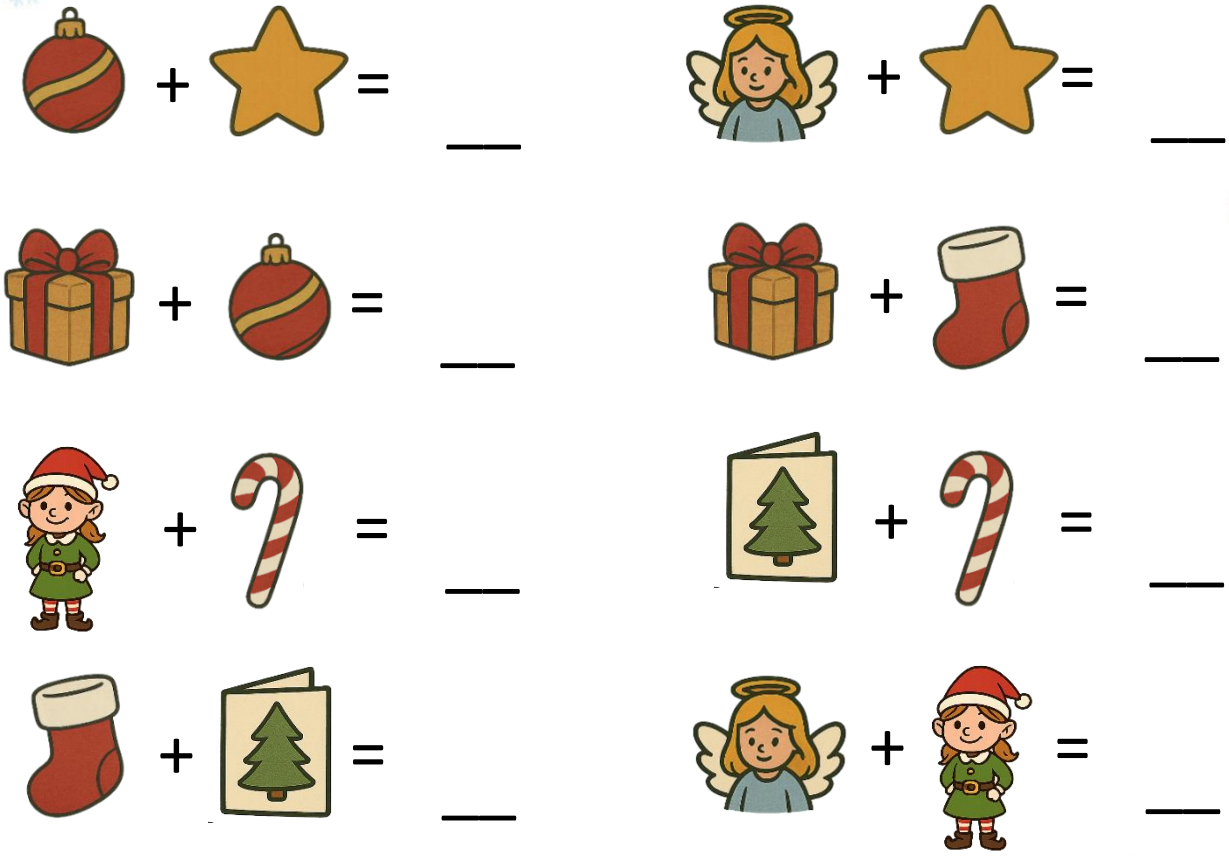

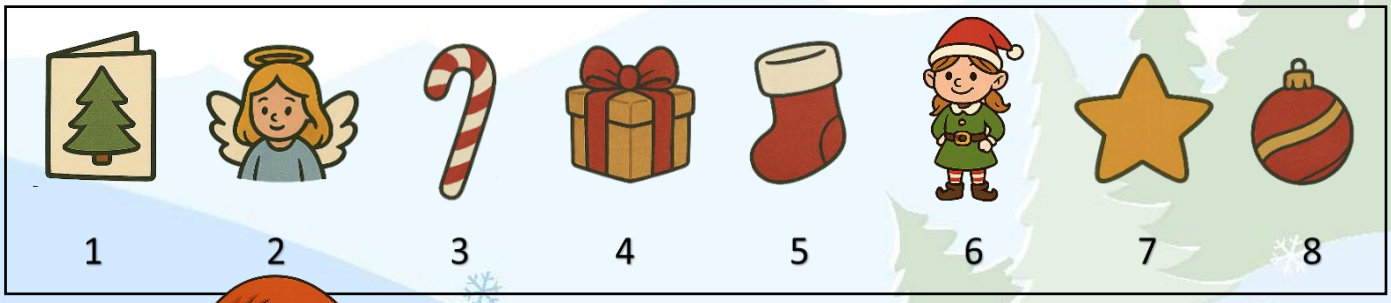

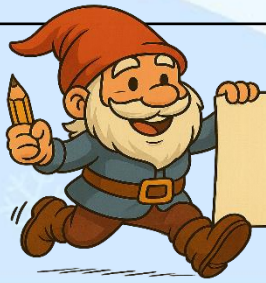

Lav plus-stykkerne

Tekst og illustration © sjove-opgaver.dk

POST 3

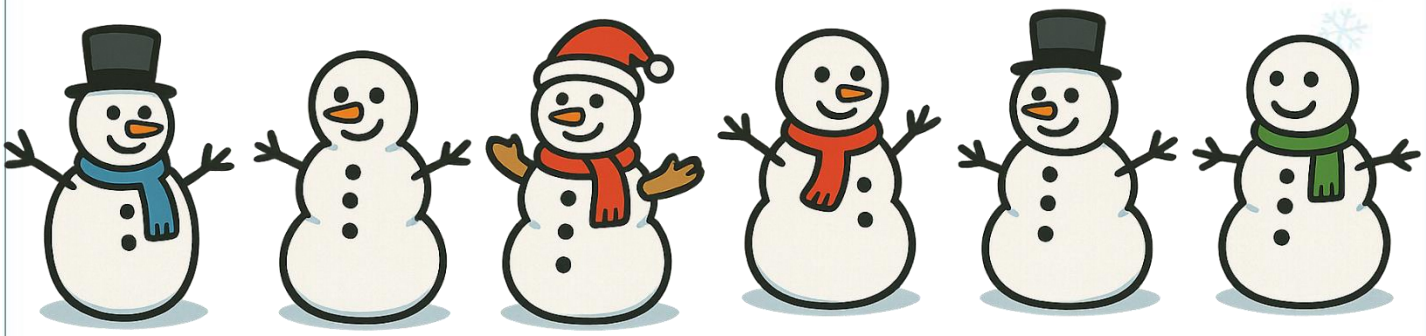

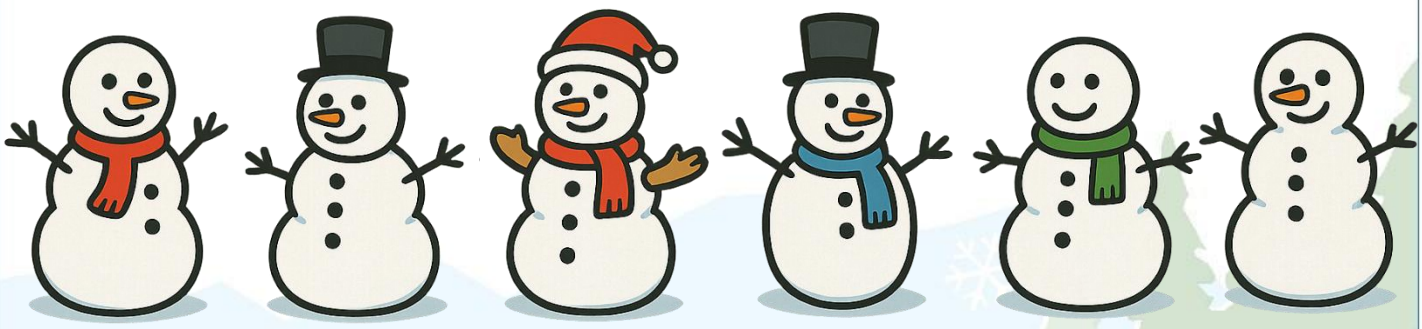

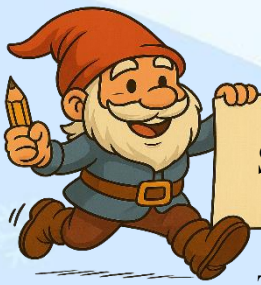

Sæt streg mellem de ens snemænd

Tekst og illustration © sjove-opgaver.dk

POST 4

4 + 13

4 + 14

7 + 13

9 + 12

8 + 14

4 + 19

7 + 12

7 + 17

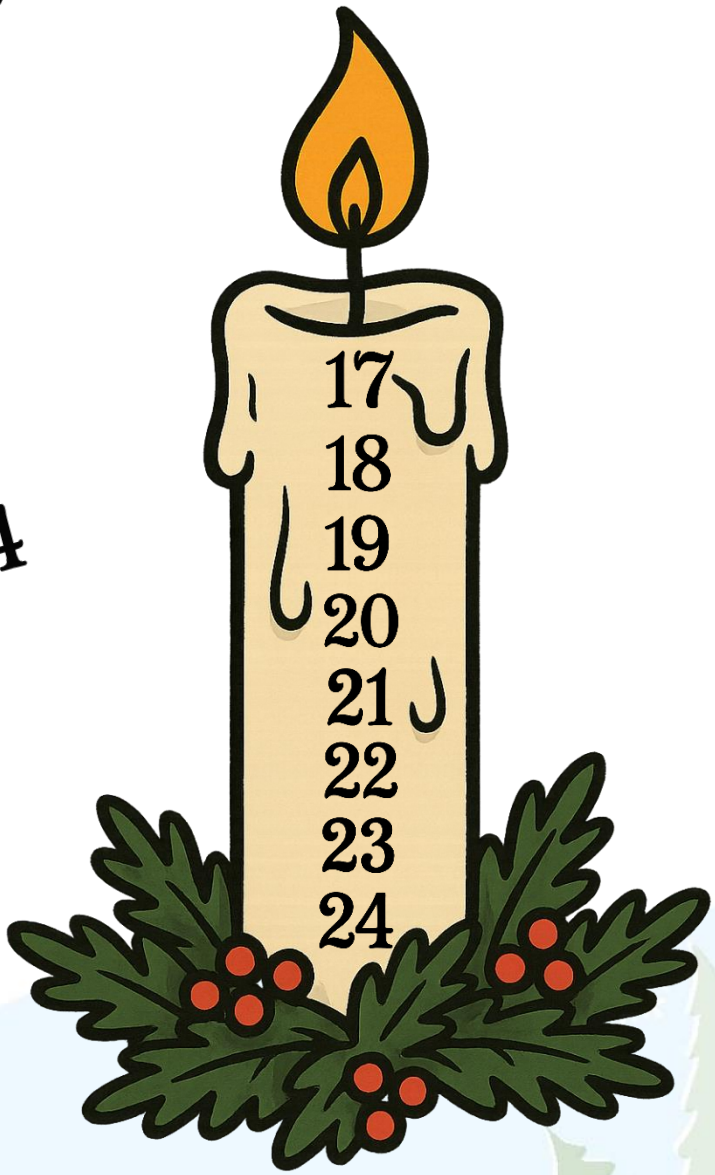

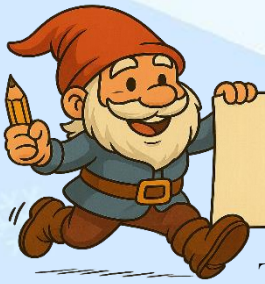

Sæt streger til kalenderlyset

Tekst og illustration © sjove-opgaver.dk

POST 5

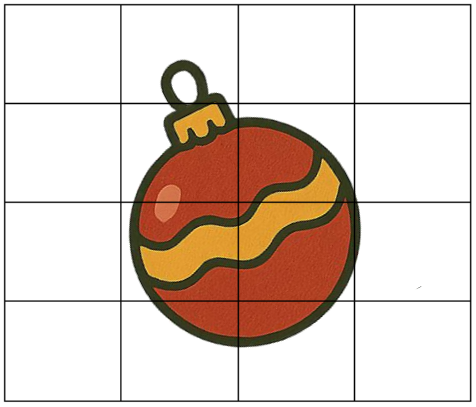

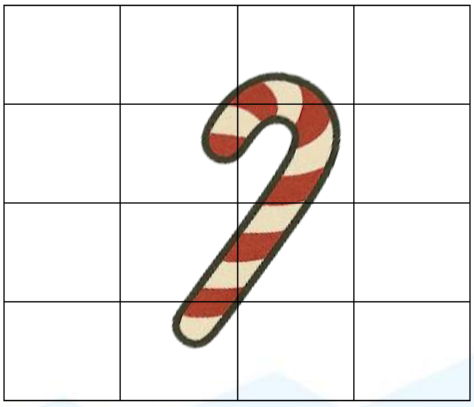

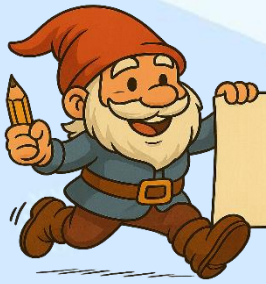

Spejl julekuglen og julestokken

Tekst og illustration © sjove-opgaver.dk

POST 6

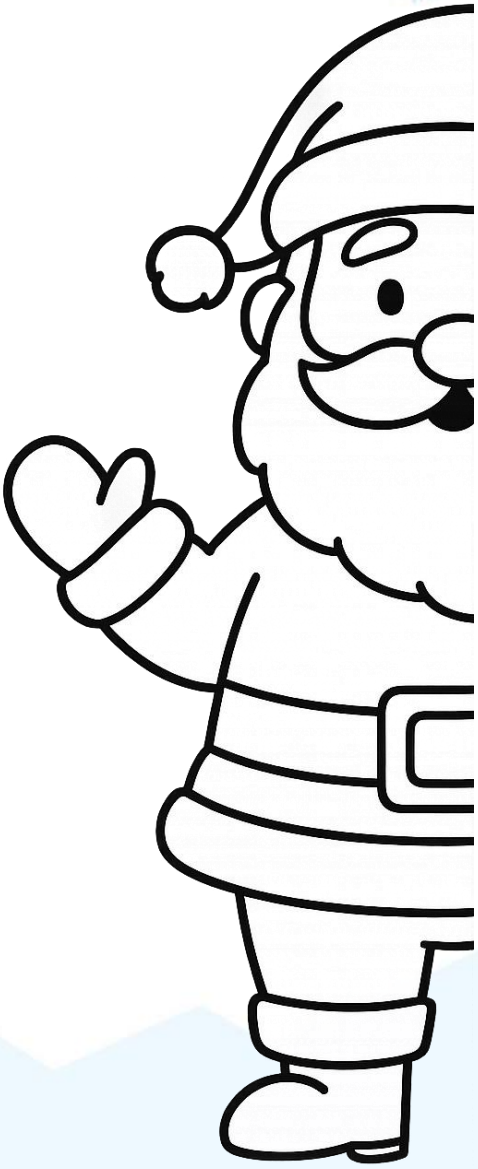

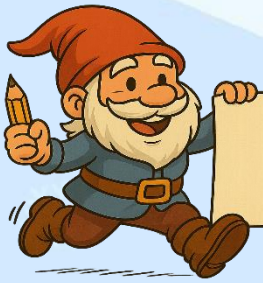

Tegn julemanden færdig

Tekst og illustration © sjove-opgaver.dk

POST 7

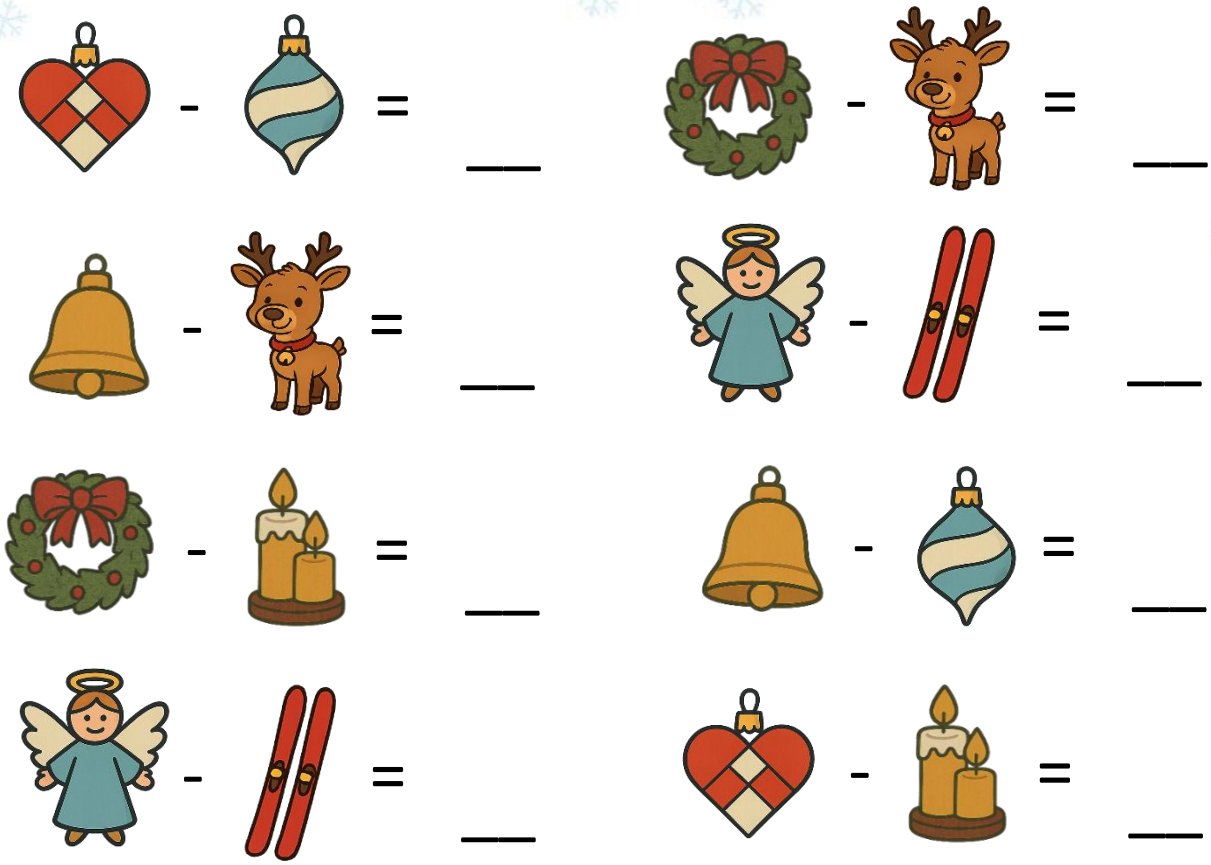

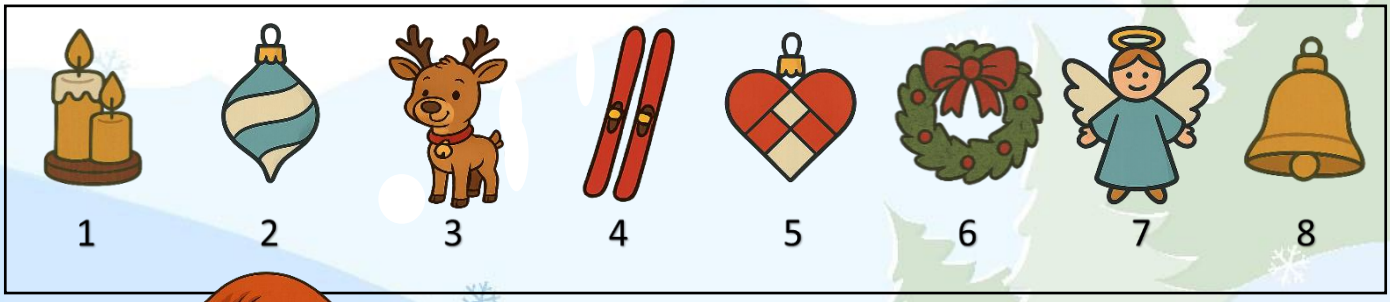

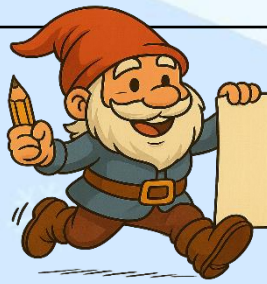

Lav minus-stykkerne

Tekst og illustration © sjove-opgaver.dk

POST 8

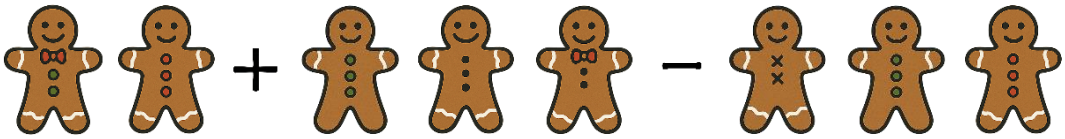

_____

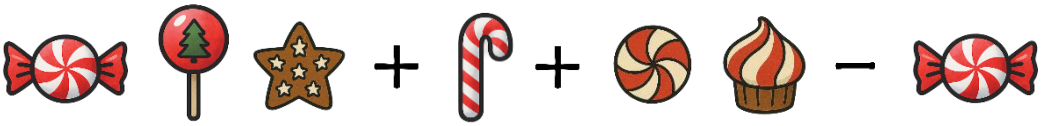

_____

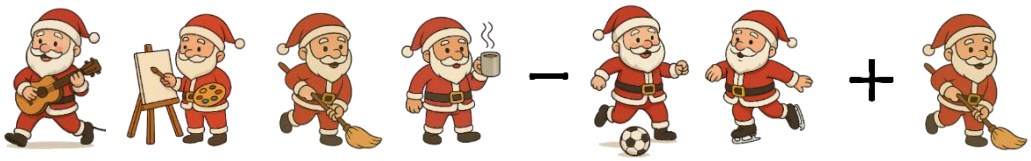

_____

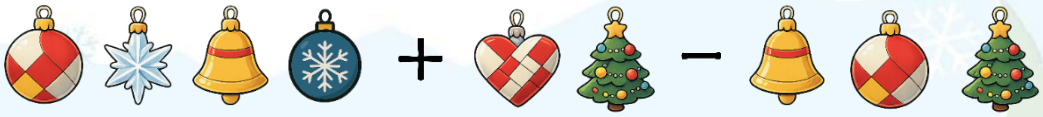

_____

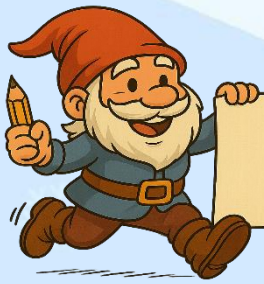

Lav regnestykkerne

Tekst og illustration © sjove-opgaver.dk

POST 9

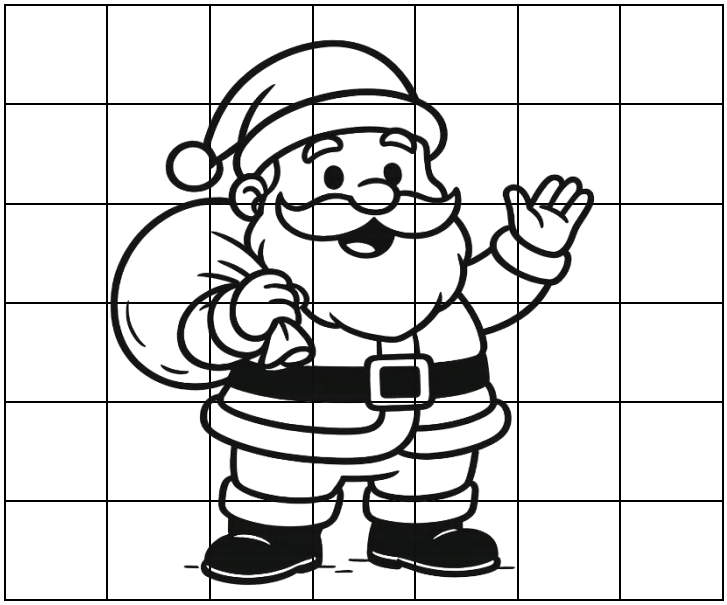

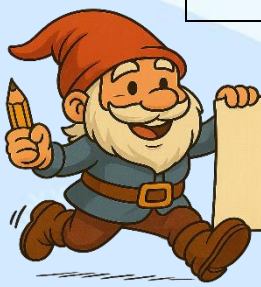

Tegn julemanden

Tekst og illustration © sjove-opgaver.dk

POST 10

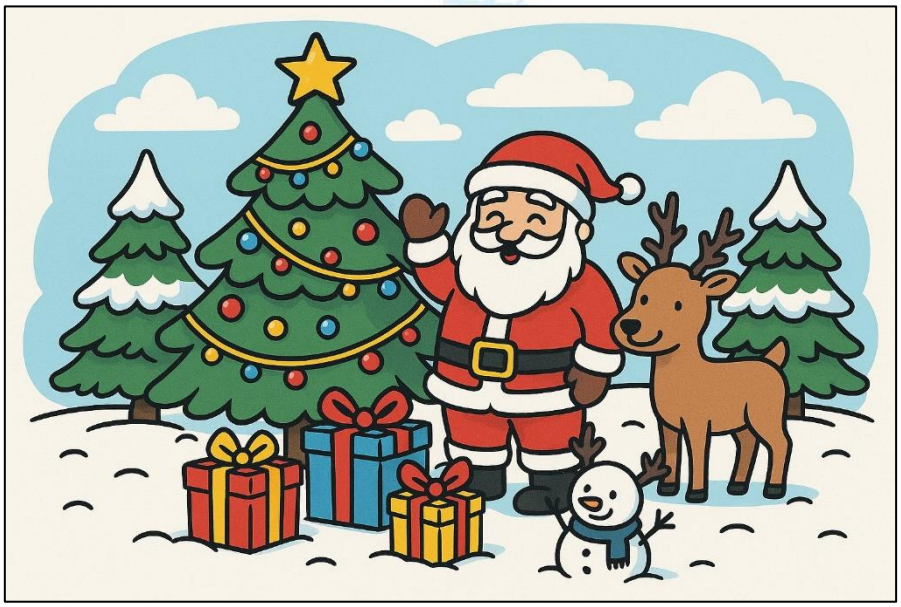

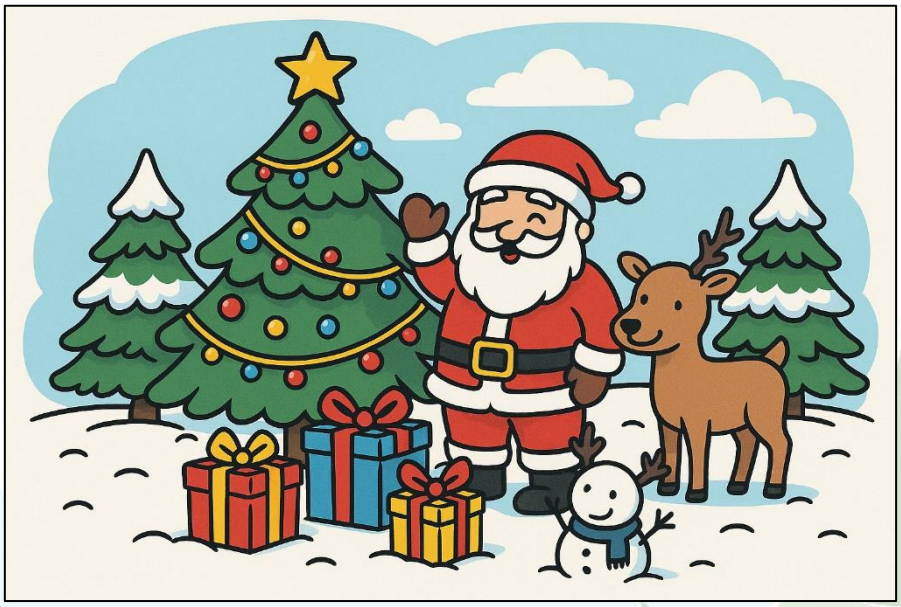

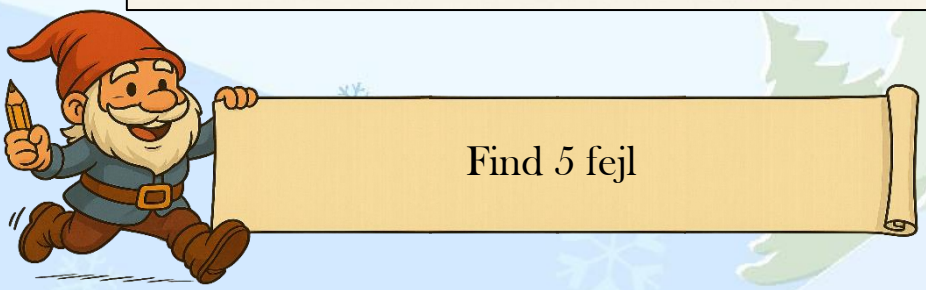

Tekst og illustration © sjove-opgaver.dk

POST 11

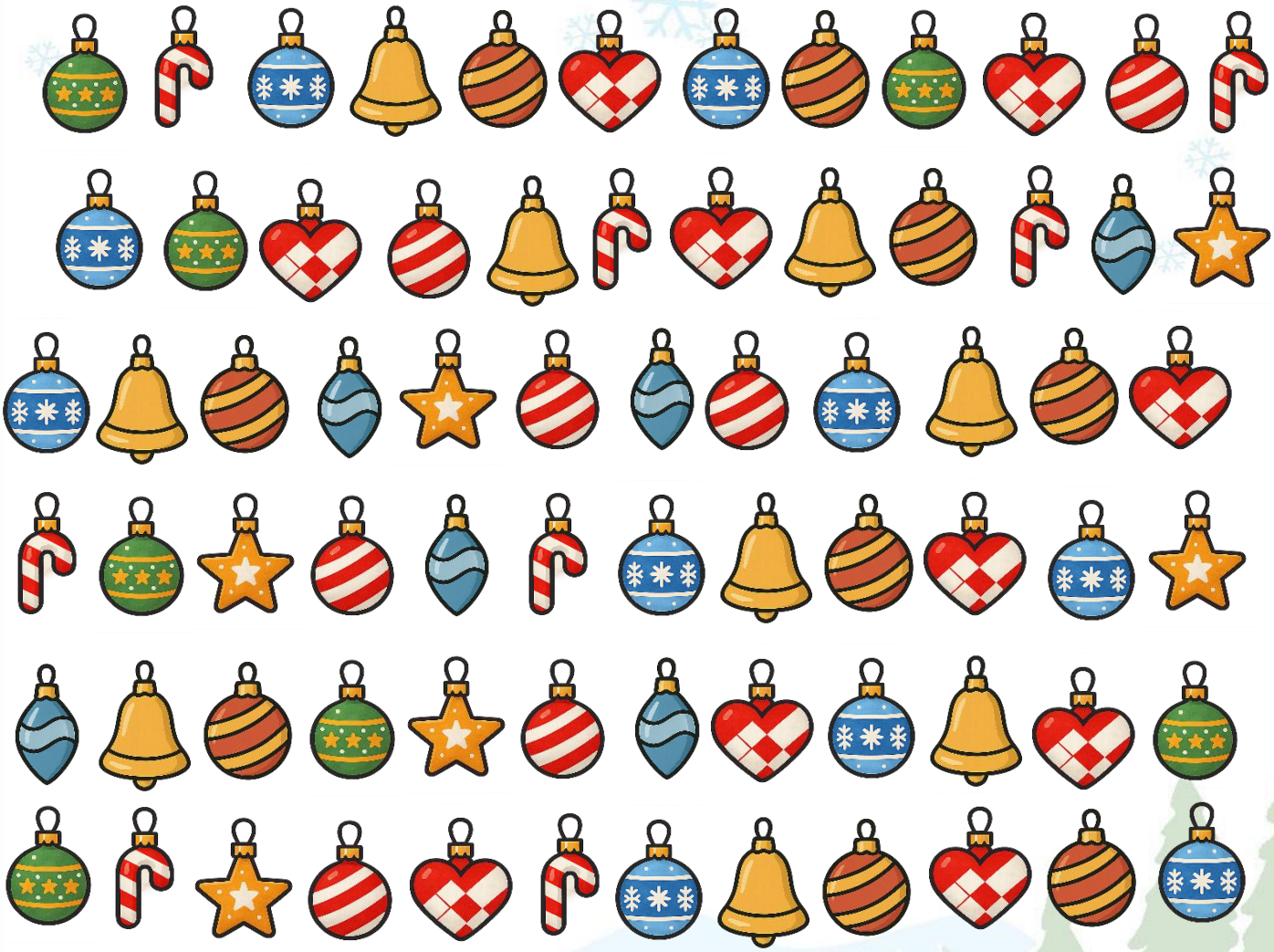

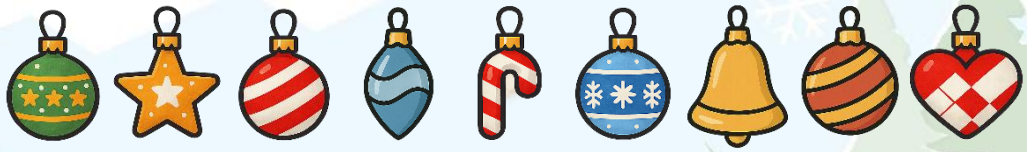

___ ___ ___ ___ ___ ___ ___ ___ ___

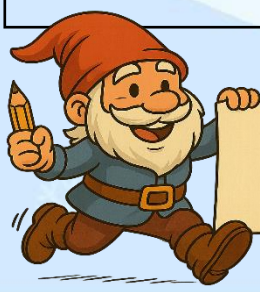

Skriv det rigtige antal julepynt

Tekst og illustration © sjove-opgaver.dk

POST 12

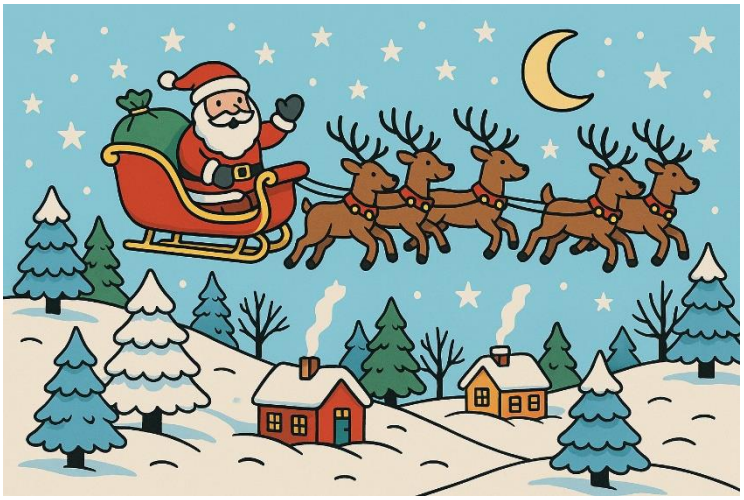

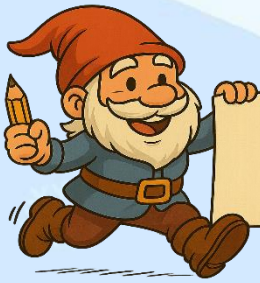

- ☐ Man kan se 1 julemand
- ☐ Man kan se 1 sol
- ☐ Man kan se 14 træer
- ☐ Man kan se 2 måner
- ☐ Man kan se 2 blå huse
- ☐ Man kan se 1 nisse
- ☐ Man kan se 2 huse
- ☐ Man kan se 5 rensdyr

Sæt kryds ved de rigtige sætninger

Tekst og illustration © sjove-opgaver.dk